Satz des Pythagoras

1. **Gib für die rechtwinkligen Dreiecke jeweils die Gleichung nach dem Satz des Pythagoras an:**

a)	b)	c)
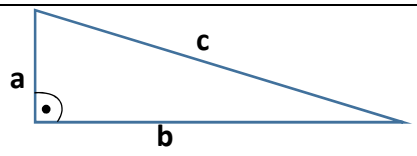	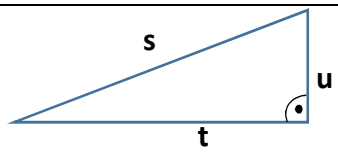	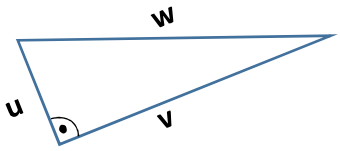

2. **Berechne die fehlenden Seitenlängen der rechtwinkligen Dreiecke!**

a)	b)	c)
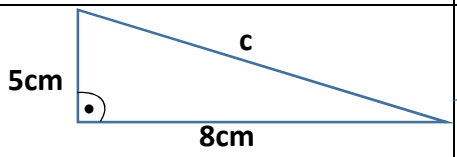	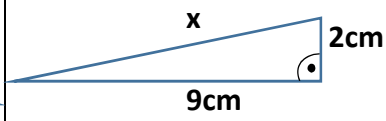	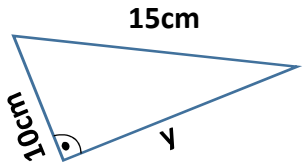

3. **Prüfe, ob ein Dreieck mit den Seitenlängen 14cm, 17cm, 23cm rechtwinklig sein kann?**

4. **Es wurde im Abstand von 200 m von einem Turm ein 250 m langes Seil gespannt. Wie hoch ist der Turm?**

© www.uebungskoenig.de